Nazwa kwalifikacji: Montaż i eksploatacja systemów komputerowych, urządzeń peryferyjnych i sieci
Oznaczenie kwalifikacji: EE.8
Wersja arkusza: Q33UO8EM

Czas trwania egzaminu: **60 minut**

EGZAMIN
POTWIERDZAJĄCY KWALIFIKACJE ZAWODOWE
ETAP PISEMNY

Instrukcja dla zdającego:

1. Sprawdź czy arkusz egzaminacyjny zawiera odpowiednią ilość stron. Ewentualny brak stron lub inne usterki zgłoś przewodniczącemu zespołu nadzorującego.
2. Do arkusza dołączona jest KARTA ODPOWIEDZI, na której:
   - wpisz symbol cyfrowy zawodu,
   - zamaluj kratkę z oznaczeniem wersji arkusza,
   - wpisz swój numer PESEL,
   - wpisz swoją datę urodzenia,
   - przyklej naklejkę ze swoim numerem PESEL w oznaczonym miejscu na karcie.
3. Arkusz egzaminacyjny zawiera test składający się z 40 zadań.
4. Za każde poprawnie rozwiązane zadanie możesz uzyskać 1 punkt.
5. Aby zdać część pisemną egzaminu musisz uzyskać co najmniej 50% punktów.
6. Czytaj uważnie wszystkie zadania.
7. Rozwiązania zaznaczaj na KARCIE ODPOWIEDZI długopisem lub piórem z czarnym tuszem/atramentem.
8.

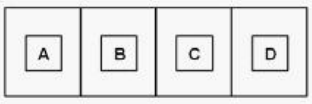

Do każdego zadania podane są cztery możliwe odpowiedzi: A, B, C, D. Odpowiada im następujący układ kratek na KARCIE ODPOWIEDZI:

9. Tylko jedna odpowiedź jest poprawna.
10.

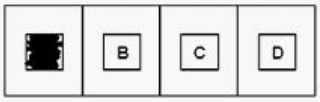

Wybierz właściwą odpowiedź i zamaluj kratkę z odpowiadającą jej literą - np. gdy wybrałeś odpowiedź "A":

11.

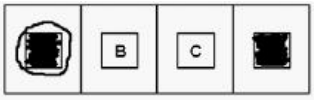

Staraj się wyraźnie zaznaczać odpowiedzi. Jeżeli się pomylisz i błędnie zaznaczysz odpowiedź, otocz ją kółkiem i zaznacz odpowiedź, którą uważasz za poprawną, np.

12. Po rozwiązaniu testu sprawdź, czy zaznaczyłeś wszystkie odpowiedzi na KARCIE ODPOWIEDZI i wprowadziłeś wszystkie dane, o których mowa w punkcie 2 tej instrukcji.

Pamiętaj, że oddajesz przewodniczącemu zespołu nadzorującego tylko KARTĘ ODPOWIEDZI.

Powodzenia!

Zadanie 1.

Natychmiast po usunięciu ważnych plików na dysku twardym użytkownik powinien

A. przeprowadzić test S. M. A. R. T. tego dysku.
B. zainstalować program diagnostyczny.
C. wykonać defragmentację dysku.
D. uchronić dysk przed zapisem nowych danych.

Zadanie 2.

Komputer ma podłączoną mysz bezprzewodową, a kursor podczas pracy nie porusza się płynnie, "skacze" po ekranie. Przyczyną usterki urządzenia może być

A. uszkodzenie mikroprzełącznika.
B. brak baterii.
C. uszkodzenie lewego przycisku.
D. wyczerpywanie się baterii zasilającej.

Zadanie 3.

Na wyświetlaczu drukarki pojawił się komunikat "PAPER JAM". Aby usunąć usterkę, należy w pierwszej kolejności

A. zainstalować podajnik papieru w drukarce.
B. zlokalizować miejsce zacięcia papieru w drukarce.
C. załadować papier do podajnika.
D. wymienić pojemnik z materiałem drukującym.

Zadanie 4.

Odnalezienie głównego rekordu rozruchowego, wczytującego system z aktywnej partycji umożliwia

A. BootstrapLoader
B. CDDL
C. GUID Partition Table
D. POST

Zadanie 5.

Modułem pamięci RAM, kompatybilnym z płytą główną GIGABYTE GA-X99- ULTRA GAMING/ X99/ 8x DDR4 2133, ECC, max 128GB/ 4x PCI-E 16x/ RAID/ USB 3.1/ S-2011-V3/ATX, jest pamięć

A. HPE 16GB (1x16GB) Dual Rank x4 PC3-14900R (DDR3-1866) Registered CAS-13 Memory Kit
B. HPE 32GB (1x16GB) Dual Rank x4 PC3L-10600R (DDR3-1333) Registered CAS-9 , Non-ECC
C. HPE 32GB (1x32GB) Quad Rank x4 PC3-14900L (DDR3-1866) Load Reduced CAS-13 Memory Kit
D. HPE 32GB (1x32GB) Quad Rank x4 DDR4-2133 CAS-15-15-15 Load Reduced Memory Kit, ECC

Zadanie 6.

Narzędziem wiersza poleceń w systemie Windows, umożliwiającym zamianę tablicy partycji GPT na MBR, jest program

A. diskpart
B. cipher
C. gparted

D. bcdedit

Zadanie 7.

Liczba BACA zapisana w systemie heksadecymalnym odpowiada liczbie

A. $135316_{(8)}$
B. $1011101011001010_{(2)}$
C. $47821_{(10)}$
D. $1100101010111010_{(2)}$

Zadanie 8.

Thunderbolt to interfejs:

A. równoległy, dwukanałowy, dwukierunkowy i bezprzewodowy.
B. równoległy, asynchroniczny i przewodowy.
C. szeregowy, asynchroniczny i bezprzewodowy.
D. szeregowy, dwukanałowy, dwukierunkowy i przewodowy.

Zadanie 9.

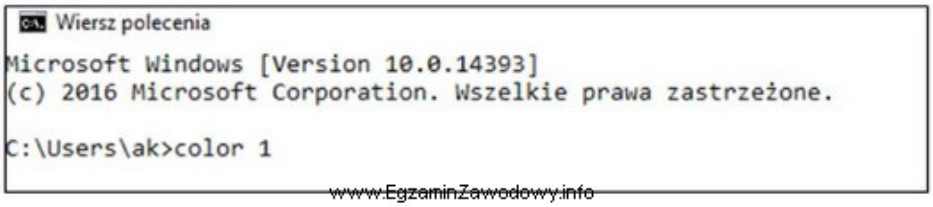

W systemie Windows użycie prezentowanego polecenia spowoduje tymczasową zmianę koloru

A. tła okna wiersza poleceń, które było uruchomione z ustawieniami domyślnymi.
B. tła i czcionki okna Windows.
C. paska nazwy okna Windows.
D. czcionki wiersza poleceń, która była uruchomiona z ustawieniami domyślnymi.

Zadanie 10.

Program typu recovery, w warunkach domowych, pozwala na odzyskanie danych z dysku twardego w przypadku

A. uszkodzenia silnika dysku.
B. uszkodzenia elektroniki dysku.
C. przypadkowego usunięcia danych.
D. zalania dysku.

Zadanie 11.

Wymiana baterii należy do czynności związanych z eksploatacją

A. skanera płaskiego.
B. telewizora projekcyjnego.
C. drukarki laserowej.
D. myszy bezprzewodowej.

Zadanie 12.

Do konfiguracji i personalizacji środowiska graficznego GNOME w różnych systemach Linux należy wykorzystać program

A. GNU Compiller Collection
B. GNOME Tweak Tool
C. GIGODO Tools
D. GNOMON 3D

Zadanie 13.

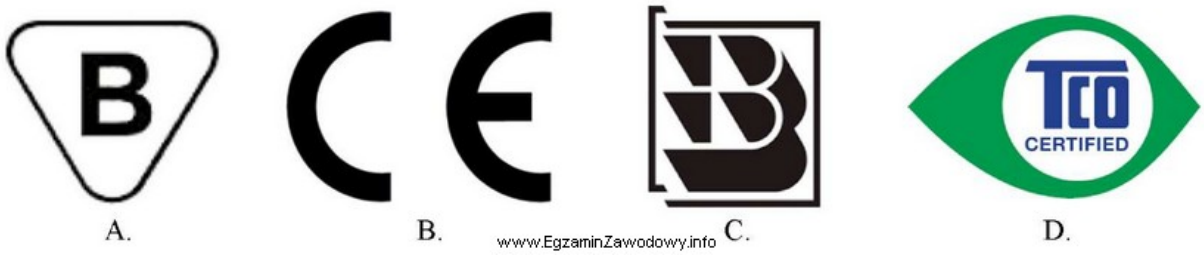

Wskaż znak umieszczany na urządzeniach elektrycznych przeznaczonych do obrotu i sprzedaży w Unii Europejskiej.

A. A.
B. C.
C. B.
D. D.

Zadanie 14.

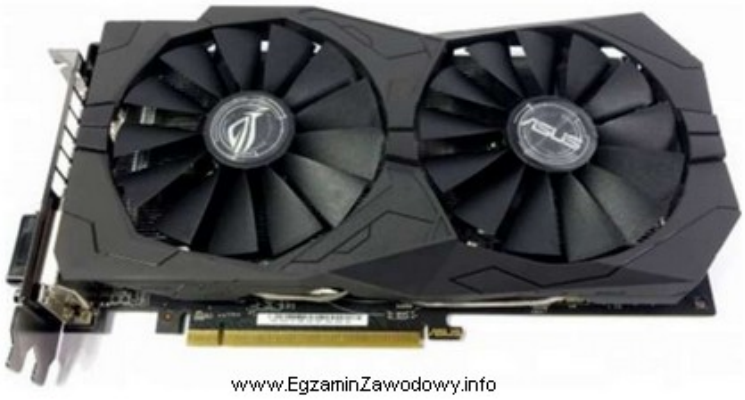

Montaż przedstawionej karty graficznej będzie możliwy na płycie głównej wyposażonej w złącze

A. PCI-E x4
B. AGP x8
C. PCI-E x16
D. AGP x2

Zadanie 15.

Umowa, na mocy której użytkownik ma między innymi wgląd do kodu źródłowego oprogramowania w celu jego analizy oraz udoskonalania, to licencja

A. GNU GPL
B. OEM
C. OLP
D. MOLP

Zadanie 16.

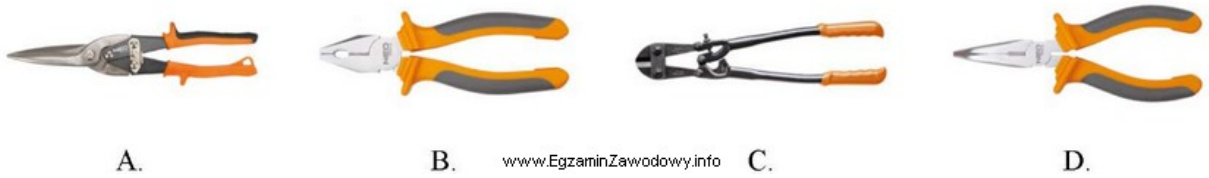

Które narzędzie jest przeznaczone do lekkiego odgięcia blachy obudowy komputera oraz

zamocowania śruby montażowej w trudno dostępnym miejscu?

A. B.
B. D.
C. A.
D. C.

Zadanie 17.

Która czynność **nie służy** do personalizacji systemu operacyjnego Windows?

A. Ustawienie koloru lub kilku przenikających się kolorów jako tła pulpitu.
B. Ustawienie domyślnej przeglądarki internetowej.
C. Ustawienie wielkości pliku wymiany.
D. Ustawienie opcji wyświetlania pasków menu i pasków narzędziowych.

Zadanie 18.

Interfejs UDMA to interfejs

A. równoległy, który został zastąpiony przez interfejs SATA.
B. szeregowy, który służy do wymiany danych pomiędzy pamięcią RAM a dyskami twardymi.
C. szeregowy, używany do podłączania urządzeń wejścia.
D. równoległy, wykorzystywany między innymi do podłączania kina domowego do komputera.

Zadanie 19.

Polecenie uname -s w systemie Linux jest wykorzystywane do sprawdzenia

A. ilości wolnej pamięci.
B. wolnego miejsca na dyskach twardych.
C. statusu aktywnych interfejsów sieciowych.
D. nazwy jądra systemu operacyjnego.

Zadanie 20.

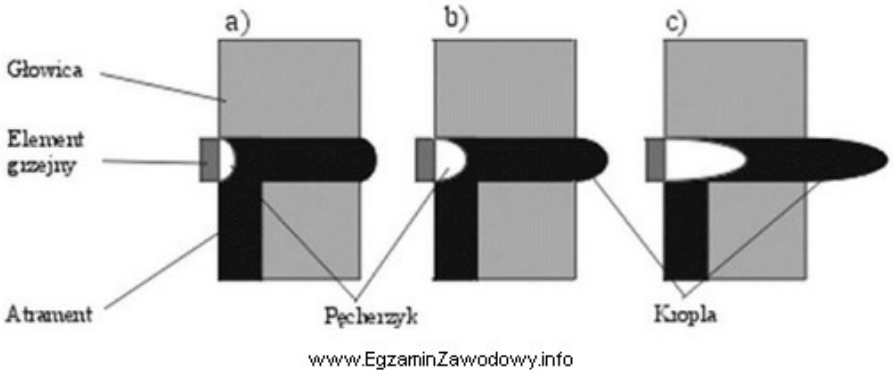

Rysunek obrazuje zasadę działania drukarki

A. atramentowej.
B. sublimacyjnej.
C. laserowej.
D. igłowej.

Zadanie 21.

Do wykonania obrazu dysku twardego można użyć programu

A. Acronis True Image
B. HW Monitor
C. Digital Image Recovery
D. SpeedFan

Zadanie 22.

Do podłączenia projektora multimedialnego do komputera, **nie można użyć** złącza

A. D-SUB
B. USB
C. HDMI
D. SATA

Zadanie 23.

Aby w systemie Windows ustawić właściwości wszystkich zainstalowanych urządzeń lub wyświetlić ich listę, należy użyć narzędzia

A. devmgmt.msc
B. dnsmgmt.msc
C. diskmgmt.msc
D. dhcpmgmt.msc

Zadanie 24.

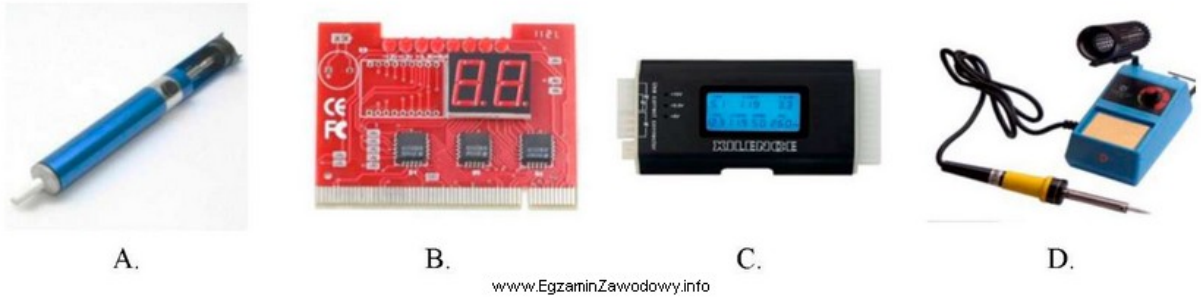

Które narzędzie należy wykorzystać do uzyskania wyników testu POST dla modułów płyty głównej?

A. A.
B. B.
C. D.
D. C.

Zadanie 25.

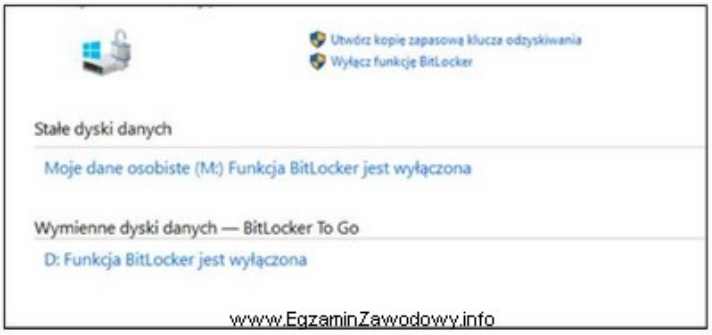

Przedstawione wbudowane narzędzie systemów Windows w wersji Enterpise lub Ultimate służy do

A. konsolidacji danych na dyskach.
B. kryptograficznej ochrony danych na dyskach.
C. tworzenia kopii dysku.
D. kompresji dysku.

Zadanie 26.

Po wykonaniu eksportu klucza HKCR zostanie zapisana kopia rejestru, zawierająca informacje dotyczące konfiguracji

A. pulpitu zalogowanego użytkownika.
B. sprzętowej komputera.
C. kont użytkowników.
D. powiązań między typami plików a aplikacjami.

Zadanie 27.

Płyta główna wyposażona w gniazdo G2 będzie współpracowała z procesorem

A. Intel Core i7
B. AMD Trinity
C. Intel Pentium 4 EE
D. AMD Opteron

Zadanie 28.

Przedstawiona na diagramie strategia zapisu kopii zapasowych na nośnikach nosi nazwę

Day	1	2	3	4	5	6	7	8	9	10	11	12	13	14	15	16
Media Set	A		A		A		A		A		A		A		A	
		B				B				B				B		
				C				C				C				
																E

www.EgzaminZawodowy.info

A. round-robin.
B. dziadek-ojciec-syn.
C. wieża Hanoi.
D. uproszczony GFS.

Zadanie 29.

Które z poleceń systemu Linux **nie umożliwia** przeprowadzenia diagnostyki sprzętu komputerowego?

A. ls
B. top
C. lspci

D. fsck

Zadanie 30.

Pracownik serwisu komputerowego podczas wykonywania konserwacji i czyszczenia drukarki laserowej, odłączonej od źródła zasilania, może wykorzystać jako środek ochrony indywidualnej

A. rękawice ochronne.
B. odkurzacz ręczny komputerowy.
C. chusteczkę do czyszczenia zabrudzeń.
D. podzespół kotwiczący.

Zadanie 31.

Pliki specjalne urządzeń, tworzone podczas instalacji sterowników w systemie Linux, są zapisywane w katalogu

A. /var
B. /proc
C. /dev
D. /sbin

Zadanie 32.

Do realizacji iloczynu logicznego z negacją należy użyć funktora

A. NAND
B. EX-OR
C. AND
D. NOT

Zadanie 33.

Materiałem eksploatacyjnym, stosowanym w rzutniku multimedialnym, jest

A. lampa projekcyjna.
B. bęben światłoczuły.
C. fuser.
D. filament.

Zadanie 34.

Komputer wyposażony w BIOS firmy Award wygenerował komunikat o treści Primary/Secondary master/slave hard disk fail. Komunikat ten może oznaczać konieczność wymiany

A. pamięci operacyjnej.
B. klawiatury.
C. karty graficznej.
D. dysku twardego.

Zadanie 35.

Aby wyświetlić przedstawioną informację o systemie Linux w terminalu, należy użyć polecenia

```
Linux egeg-deeesktop 4.8.0-36-generic #36~16.04.1-Ubuntu SMP Sun Feb 5 09:39:41
UTC 2017 i686 i686 i686 GNU/Linux
```

A. uname -a
B. hostname

C. factor 22
D. uptime

Zadanie 36.

Drukarka fotograficzna ma bardzo brudną obudowę oraz wyświetlacz. Aby usunąć zabrudzenia bez ich uszkodzenia, należy użyć

A. mokrej chusteczki oraz sprężonego powietrza z rurką zwiększającą zasięg.
B. suchej chusteczki oraz patyczków do czyszczenia.
C. ściereczki nasączonej IPA oraz środka smarującego.
D. wilgotnej ściereczki oraz pianki do czyszczenia plastiku.

Zadanie 37.

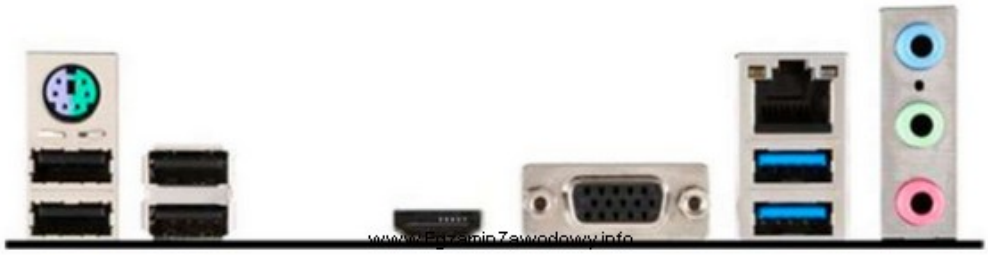

Przedstawiony panel tylny płyty głównej jest wyposażony między innymi w interfejsy:

A. 2 x USB 3.0; 4 x USB 2.0, 1.1; 1 x D-SUB
B. 2 x PS2; 1 x RJ45; 6 x USB 2.0, 1.1
C. 2 x HDMI, 1 x D-SUB, 1 x RJ-11, 6 x USB 2.0
D. 2 x USB 3.0; 2 x USB 2.0, 1.1; 2 x DP, 1 x DVI

Zadanie 38.

Narzędziem systemu Windows, służącym do sprawdzenia wpływu poszczególnych procesów i usług na wydajność procesora oraz tego, w jakim stopniu generują one obciążenie pamięci czy dysku, jest

A. cleanmgr
B. credwiz
C. resmon
D. dcomcnfg

Zadanie 39.

Komputer, którego naprawa ma zostać przeprowadzona u klienta, nie reaguje na wciśnięcie przycisku POWER. Pierwszą czynnością harmonogramu prac związanych z lokalizacją i usunięciem tej usterki powinno być

A. odłączenie wszystkich zbędnych podzespołów od komputera.
B. sporządzenie rewersu serwisowego.
C. sporządzenie kosztorysu naprawy.
D. sprawdzenie zasilania w gniazdku sieciowym.

Zadanie 40.

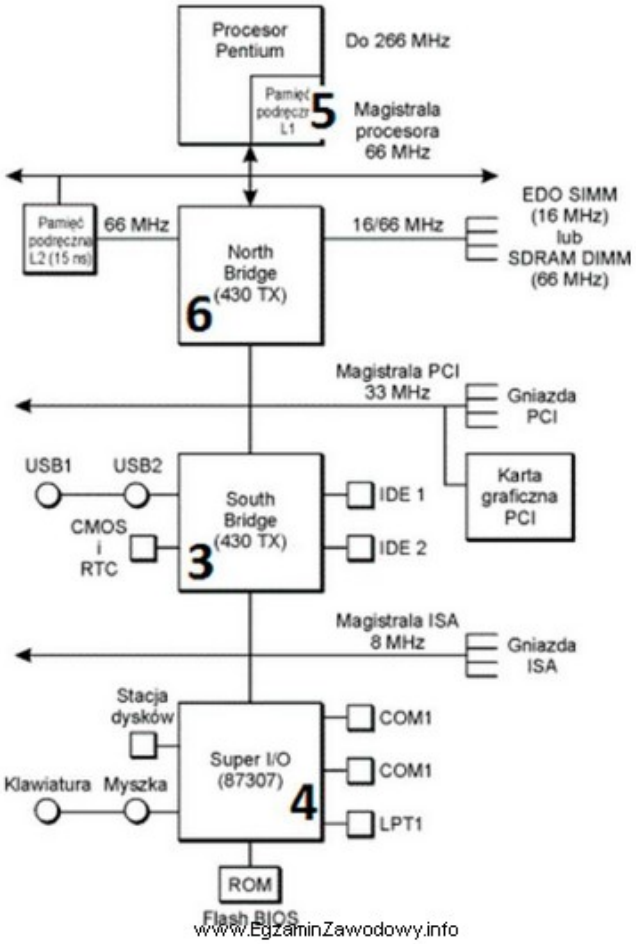

Element płyty głównej odpowiedzialny za wymianę danych między mikroprocesorem a pamięcią operacyjną RAM oraz magistralą karty graficznej jest na rysunku oznaczony numerem

Procesor Pentium
Do 266 MHz
Pamięć podręczna L1
5
Magistrala procesora 66 MHz
Pamięć podręczna L2 (15 ns)
66 MHz
North Bridge (430 TX)
6
16/66 MHz
EDO SIMM (16 MHz) lub SDRAM DIMM (66 MHz)
Magistrala PCI 33 MHz
Gniazda PCI
Karta graficzna PCI
USB1
USB2
CMOS i RTC
South Bridge (430 TX)
3
IDE 1
IDE 2
Magistrala ISA 8 MHz
Gniazda ISA
Stacja dysków
Klawiatura
Myszka
Super I/O (87307)
4
COM1
COM1
LPT1
ROM
Flash BIOS
www.EgzaminZawodowy.info

A. 4
B. 3
C. 5
D. 6

KARTA ODPOWIEDZI

PESEL

Miejsce na naklejkę z nr PESEL

Data urodzenia zdającego

dzień miesiąc rok

Nr zad.	Odpowiedzi			
1	A	B	C	D
2	A	B	C	D
3	A	B	C	D
4	A	B	C	D
5	A	B	C	D
6	A	B	C	D
7	A	B	C	D
8	A	B	C	D
9	A	B	C	D
10	A	B	C	D
11	A	B	C	D
12	A	B	C	D
13	A	B	C	D
14	A	B	C	D
15	A	B	C	D
16	A	B	C	D
17	A	B	C	D
18	A	B	C	D
19	A	B	C	D
20	A	B	C	D
21	A	B	C	D
22	A	B	C	D
23	A	B	C	D
24	A	B	C	D
25	A	B	C	D

Nr zad.	Odpowiedzi			
26	A	B	C	D
27	A	B	C	D
28	A	B	C	D
29	A	B	C	D
30	A	B	C	D
31	A	B	C	D
32	A	B	C	D
33	A	B	C	D
34	A	B	C	D
35	A	B	C	D
36	A	B	C	D
37	A	B	C	D
38	A	B	C	D
39	A	B	C	D
40	A	B	C	D
41	A	B	C	D
42	A	B	C	D
43	A	B	C	D
44	A	B	C	D
45	A	B	C	D
46	A	B	C	D
47	A	B	C	D
48	A	B	C	D
49	A	B	C	D
50	A	B	C	D

Nr zad.	Odpowiedzi			
51	A	B	C	D
52	A	B	C	D
53	A	B	C	D
54	A	B	C	D
55	A	B	C	D
56	A	B	C	D
57	A	B	C	D
58	A	B	C	D
59	A	B	C	D
60	A	B	C	D
61	A	B	C	D
62	A	B	C	D
63	A	B	C	D
64	A	B	C	D
65	A	B	C	D
66	A	B	C	D
67	A	B	C	D
68	A	B	C	D
69	A	B	C	D
70	A	B	C	D

Arkusze i przykładowe rozwiązania: www.EgzaminZawodowy.info Forum: www.forum.egzaminzawodowy.info